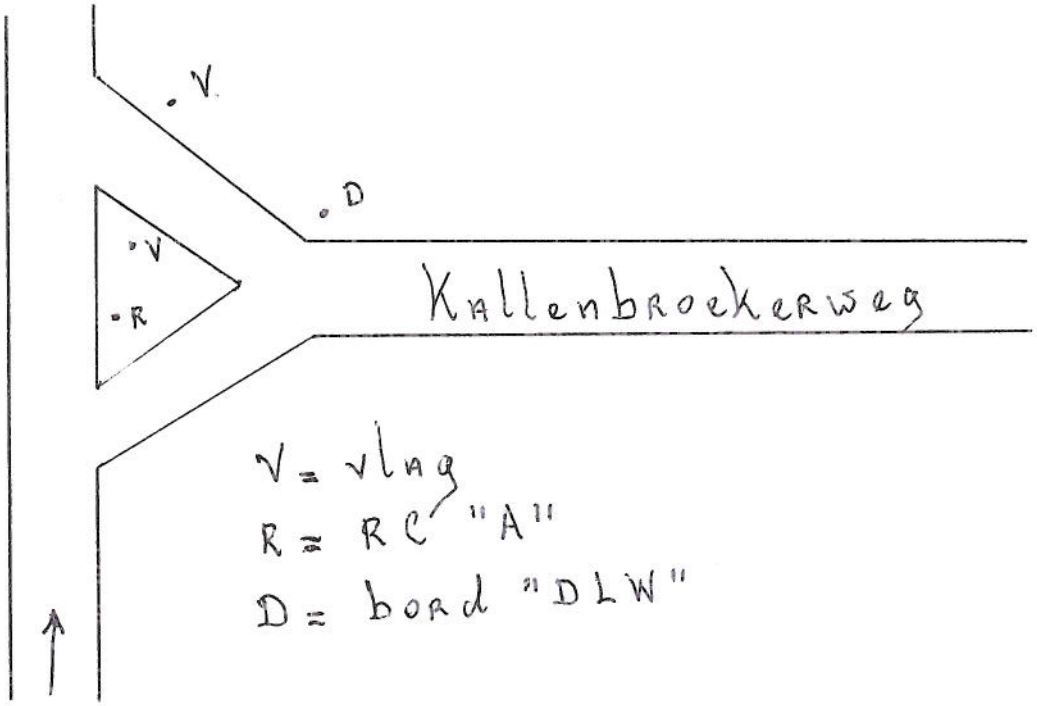

De situatieschets die hoort bij opdracht 12:

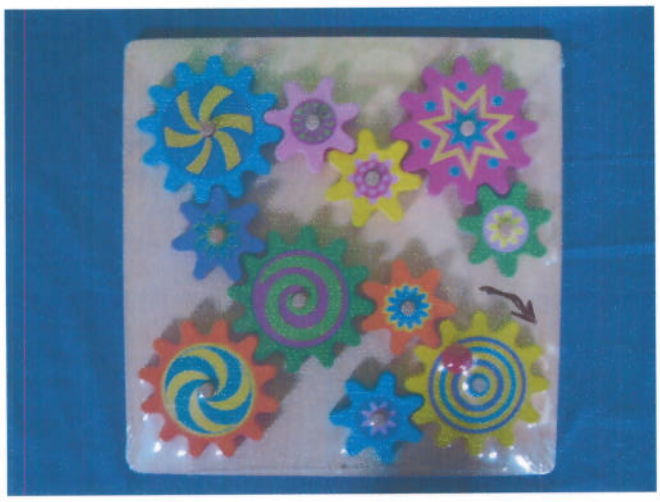

Bij opdracht 68 hoort onderstaande afbeelding.
Naar welke kant draait het kleine tandwiel die hoofdzakelijk groen is?
Naar rechts is op de viersprong rechts, naar links is op de viersprong naar links.
De tandwielen worden inwerking gezet door het grote tandwiel rechtsonder.

— begin draairichting.